Всероссийская олимпиада школьников по технологии.
Муниципальный этап 2023-2024 учебного года.
Теоретический тур. 10 класс.
«Культура дома, дизайн и технологии»

1,5 б.

Шифр участника Т-10-2

Уважаемый участник олимпиады!

Вам на теоретическом туре предложено 21 задание, из которых 5– общие задания, 15 – специальные задания, 1 – кейс задание. Задача участника - внимательно ознакомиться с предложенными вопросами и выполнить их в строгом соответствии с формулировкой. Творческое задание №21 (кейс задание) оценивается в 5 баллов. Всего за теоретический тур максимальное количество баллов, которое может набрать участник, составляет 25 баллов. Длительность 1-го тура (теоретического) составляет 90 минут.

Общая часть

1. (1 балл). **Определите, к каким двум основным типам профессий относится профессия «графический дизайнер».**

А) человек – знак. Б) человек – природа. В) человек – техника. Г) человек – человек. Д) человек – художественный образ.

В, Д + 0,5.

2. (1 балл). **Назовите преимущества оборудования с ЧПУ, применяемых в швейном производстве, с точки зрения ресурсосберегающих технологий.** 0б.

Ответ: _____

3. (1 балл). **Как называется вид конструкторской документации, содержащий изображение сборочной единицы с указанием необходимых данных для её сборки и контроля?** Ответ: _____. 0б.

4. (1 балл). **Механизация и автоматизация производства основаны на применении традиционных технологий (способов преобразования сырья и материала в процессе производства в конечный продукт). Современное производство стало цифровым. Современное функциональное изделие разрабатывается на компьютере и распечатывается на принтере, путём получения прототипа. Назовите принципиальное отличие традиционных технологий от прототипирования на основе 3D модели (одной из аддитивных технологий) получения изделия.** 0б

Ответ: _____

5. (1 балл). **Приведите в соответствие название термина и его определения.**

Термин	Определение
1. Прибыль	А. Предоставление в долг товаров или денег
2. Кредит	Б. Разница между суммой от продажи и услуг и затратами на их производство
3. Бюджет	В. Совокупность доходов и расходов на определённый период времени

1. А, 2. Б, 3. В.

0б.

Всероссийская олимпиада школьников по технологии.
Муниципальный этап 2023-2024 учебного года.
Теоретический тур. 10 класс.
Направление «Культура дома, дизайн и технологии»

Шифр участника Т-10-2

Специальная часть

1. (1 балл). **Запишите в таблицу достоинства и недостатки, характеризующие качество приготовленных блюд по последнему слову науки в кулинарии - в молекулярной кухне.**

Известно, что молекулярная кухня – это особый подход к приготовлению блюд, в котором особое внимание уделяется химическим и физическим процессам, происходящим при приготовлении еды и изучению изменений в продуктах под воздействием применяемого способа обработки.

0б

Достоинства	Недостатки
эстетично	долгое в приготовлении
	порция небольшая
	нет энергет. ценности +

2. (1 балл). **Выберите правильные ответы. По содержанию жира виды рыбы подразделяются на три группы:**

- ☐ тощие;
- ☒ худые;
- ☐ средней жирности;
- ☒ упитанные;
- ☒ жирные;
- ☐ маложирные;
- ☐ очень жирные.

0б

3. (1 балл). **Допишите название вида мяса**
В словаре В.И.Даля, который считается энциклопедией русской народной жизни, этот вид мяса описан так:
«октябрь **-крупный рогатый скот: корова, бык, вол».**

0б

4. (1 балл). **Основываясь на свойствах тканей, подберите к приведённому ассортименту изделий все рекомендуемые материалы:**

Ответ:	**Ассортимент изделий**	**Наименование сырья тканей**
1. – Б +	1. Летнее женское платье	А). Шерсть
2. – Д —	2. Классический мужской костюм	Б). Хлопок
3. – З —	3. Обивка для мебели	В). Лён
4. – И +	4. Ночное белье	Г). Эластан
5. – Г +	5. Купальник	Д). Акрил
6. – Е —	6. Зимнее пальто	Е). Нейлон

Всероссийская олимпиада школьников по технологии.
Муниципальный этап 2023-2024 учебного года.
Теоретический тур. 10 класс.
Направление «Культура дома, дизайн и технологии»

Шифр участника 7-10-2

7. – А +

7. Свитер

Ж). Полиэстер

З). Вискоза

И). Шёлк

0,5.

5. (1 балл). **Из представленных схем ткацких переплетений выберите саржевое, выполните его макет, надрезав полоски из предложенных квадратов, где нить основы – ■; нить утка - □.**

Таблица № 1

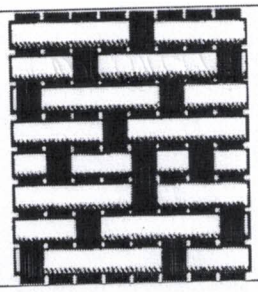	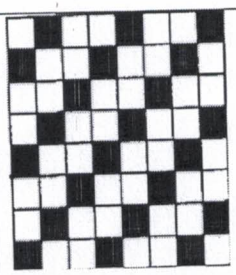	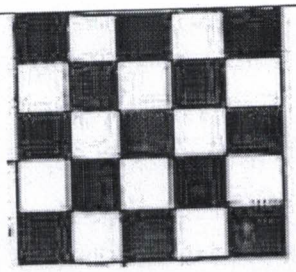	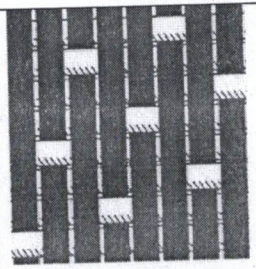
А) **R=**	**Б)** **R=**	**В)** **R=**	**Г)** **R=**

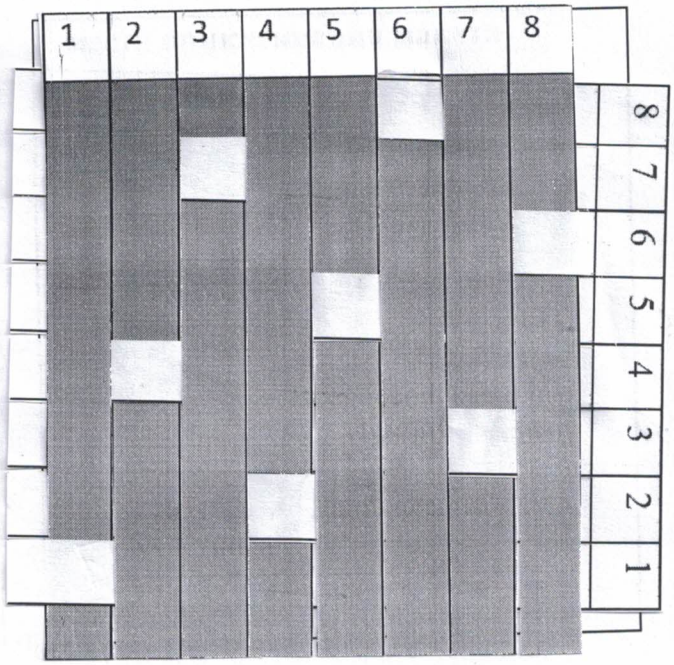

0,5.

Всероссийская олимпиада школьников по технологии.
Муниципальный этап 2023-2024 учебного года.
Теоретический тур. 10 класс.
Направление «Культура дома, дизайн и технологии»

Шифр участника Т-10-2

Всероссийская олимпиада школьников по технологии.
Муниципальный этап 2023-2024 учебного года.
Теоретический тур. 10 класс.
Направление «Культура дома, дизайн и технологии»

Шифр участника Т-10-2

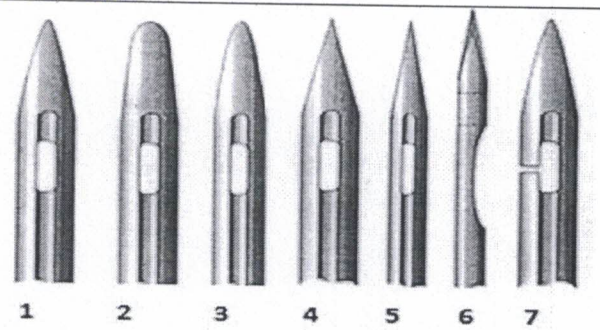

0б.

Ответ: 5

6. (1-балл). **В задании № 5 в таблице № 1 подпишите названия представленных переплетений. Определите раппорт по нити основы (Ro).** 0б.

7.

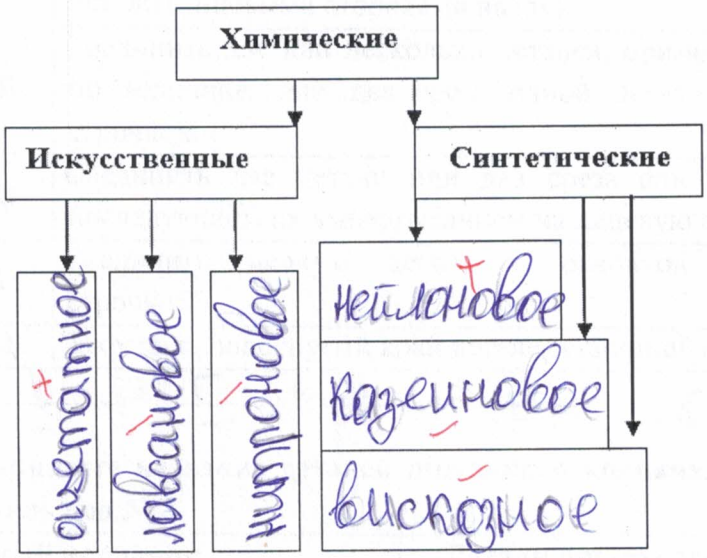

(1 балл). **Распределите в схеме перечисленные виды химических волокон: вискозное, нейлоновое, ацетатное, казеиновое, лавсановое, нитроновое**

0б.

8. (1балл). **Чтобы избежать проблем при шитье, необходимо правильно выбрать иглу для шитья конкретной ткани. Из числа предложенных ниже, рекомендуйте иглу для тонкого трикотажа. Объясните причину выбора формы острия.**

Следует помнить, что в швейном производстве мелочей не бывает. Недооценив важность и функциональное назначение такого элемента, как машинная игла, какой бы миниатюрной и малозначительной она не казалась, можно поплатиться за это существенным браком готовой продукции в достаточно крупных масштабах.

Всероссийская олимпиада школьников по технологии.
Муниципальный этап 2023-2024 учебного года.
Теоретический тур. 10 класс.
Направление «Культура дома, дизайн и технологии»

0,5б

Шифр участника Т-10-2

Деталь № 3 необходима для	6. рычаг зажимы

11.

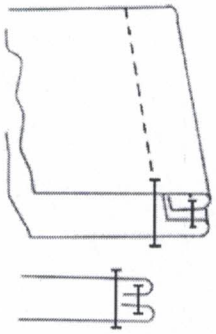

(1 балл). **Какая схема соответствует запошивочному шву?** *(Отметьте знаком «+» правильный ответ).*

1 - ☒

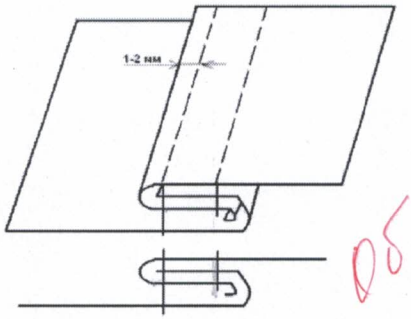

2 - ☐

0б.

12. (1балл). **Определите по изображению на рисунке и впишите ответ: А). Вид шва. Б). Название шва. В). Для каких технологических операций его применяют.**

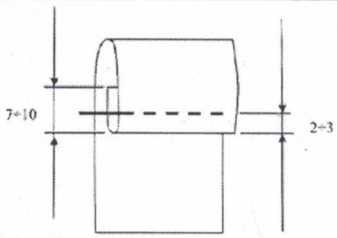	А). прямой
	Б).
	В). подочнуть шов

0б.

Всероссийская олимпиада школьников по технологии.
Муниципальный этап 2023-2024 учебного года.
Теоретический тур. 10 класс.
Направление «Культура дома, дизайн и технологии»

Шифр участника Т-10-2

13. (1 балл). **Определите фасон модели по выкройке, представленной в таблице, зарисуйте полученную модель на манекене. Вид сзади изобразите в уменьшенном виде.**

Таблица

Нанесение фасонных линий на основу (цветом выделена итоговая выкройка)	Эскиз полученной модели
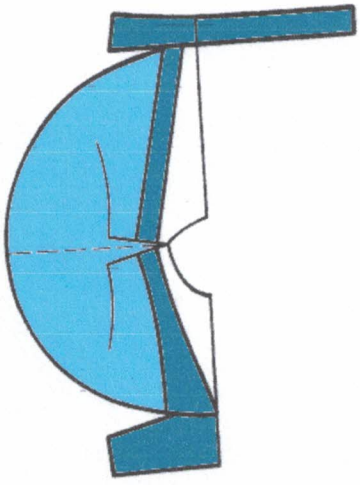	*вид спереди* 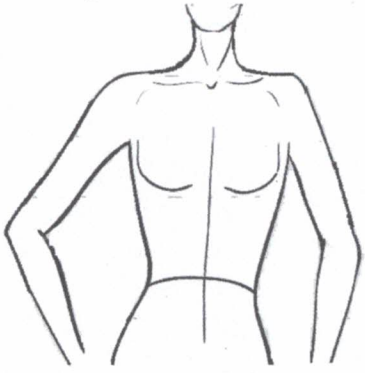 *вид сзади*

05

Всероссийская олимпиада школьников по технологии.
Муниципальный этап 2023-2024 учебного года.
Теоретический тур. 10 класс.
Направление «Культура дома, дизайн и технологии»

Шифр участника Т-10-2

14. (1 балл). **Изобразите эскизы рукавов после моделирования основы. Учитывайте, что все рукава по низу оформлены манжетой, поясните какие изменения в основе рукава были внесены:**

№ п/п	Выкройка рука	Эскиз рукава
1	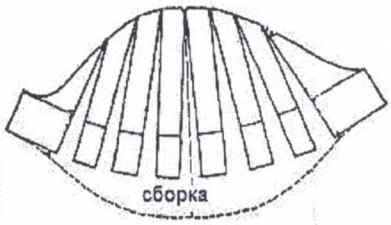	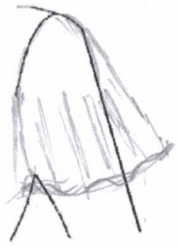 Пояснение:
2	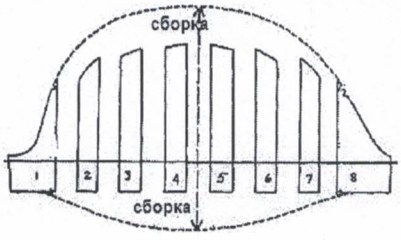	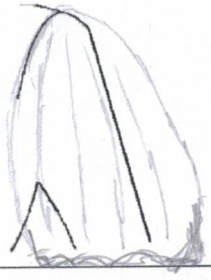 Пояснение:
2	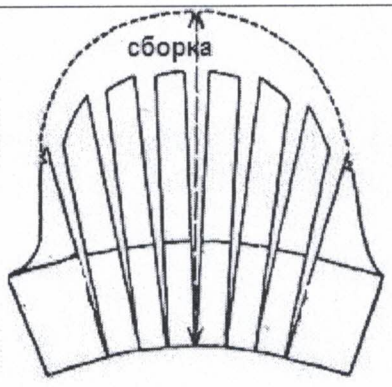	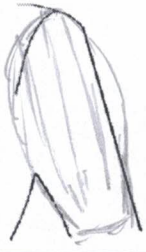 Пояснение:

05

Всероссийская олимпиада школьников по технологии.
Муниципальный этап 2023-2024 учебного года.
Теоретический тур. 10 класс.
Направление «Культура дома, дизайн и технологии»

Шифр участника Т-10-2

15.

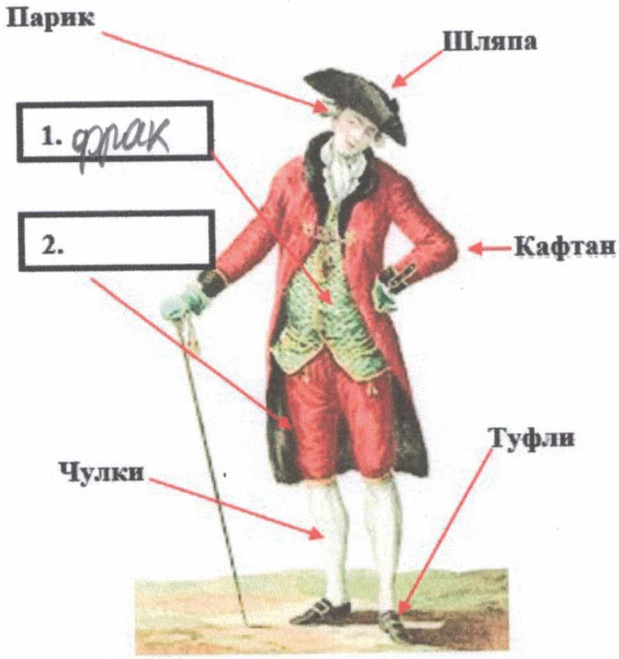

(1 балл). **Допишите недостающие детали мужского костюма XVIII века.**

Ответ: фрак,

05

Всероссийская олимпиада школьников по технологии.
Муниципальный этап 2023-2024 учебного года.
Теоретический тур. 10 класс.
Направление «Культура дома, дизайн и технологии»

Шифр участника Т-10-2

21. **Творческое задание – 5 баллов**

1. По предложенным эскизу платья и деталям кроя определите недостающие детали, пронумеруйте детали кроя. (1 балл).
2. В таблице перечня деталей кроя напишите наименование деталей, с учётом недостающих, укажите количество деталей. (1 балл).
3. Предложите технологическую последовательность обработки складки, в эскизе или схеме, указав цифрами последовательность выполнения, укажите название складки. (3 балла).

1. Пронумеруйте детали кроя. Добавьте эскиз недостающих деталей кроя. (1 балл).

Детали кроя	Эскиз
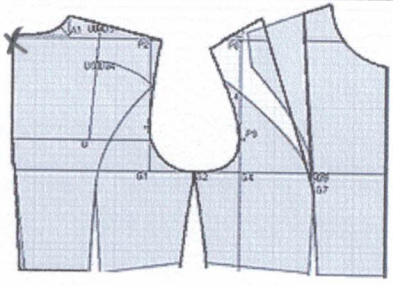 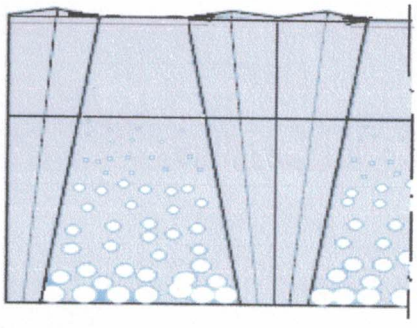 **Недостающие детали кроя:** пояс	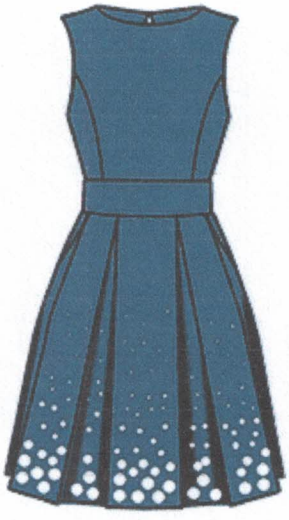 **Описание модели:** Платье отрезное по линии талии. Верх платья на основе прилегающего силуэта, к низу расширенное. Рельефы на центральных частях переда и спинки проходят от проймы до линии талии. По линии талии широкий втачной пояс. Сгибы встречных складок на юбке заутюжены под наклоном. Застёжка на горловине спинки - на маленькую пуговицу, сбоку по линии талии - на потайную молнию. Рекомендуется формоустойчивая купонная ткань.

2. Перечислите детали кроя и их количество (1 балл):

№п/п	Наименование детали	Количество деталей
1)	деталь пояса	1
2)	деталь передней части	1
3)	деталь задней части	1
4)	деталь нижней части	1
5)		
6)		
7)		

0б.

Всероссийская олимпиада школьников по технологии.
Муниципальный этап 2023-2024 учебного года.
Теоретический тур. 10 класс.
Направление «Культура дома, дизайн и технологии»

Шифр участника Т-10-2

3. Опишите выполнение технологической последовательности обработки складки (3 балл).

№ п/п	Технологическая последовательность	Эскиз или схема выполнения
1.		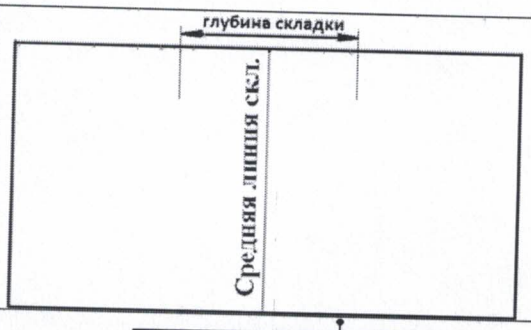
2.		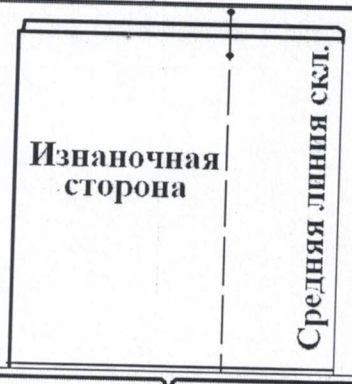
3.		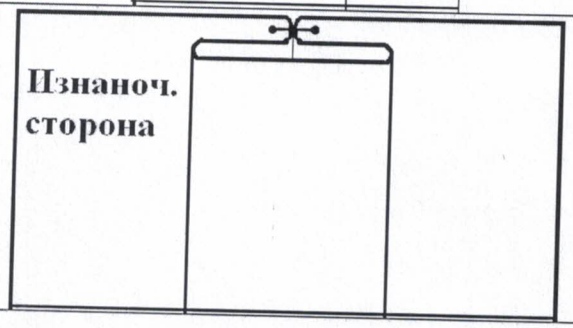

Название складки. Ответ:

Коверко Е.С.
Баранова С.Ч.
Бабенко А.Е.